Fişe integrate pentru nivel II (grupa mare pregătitoare)

Ed. Lăzăroiu Mariana – Victoriţa

GPN Gherăseni, Buzău

Colorează ciuperca cea mai mare şi gutuia cea mai mică.

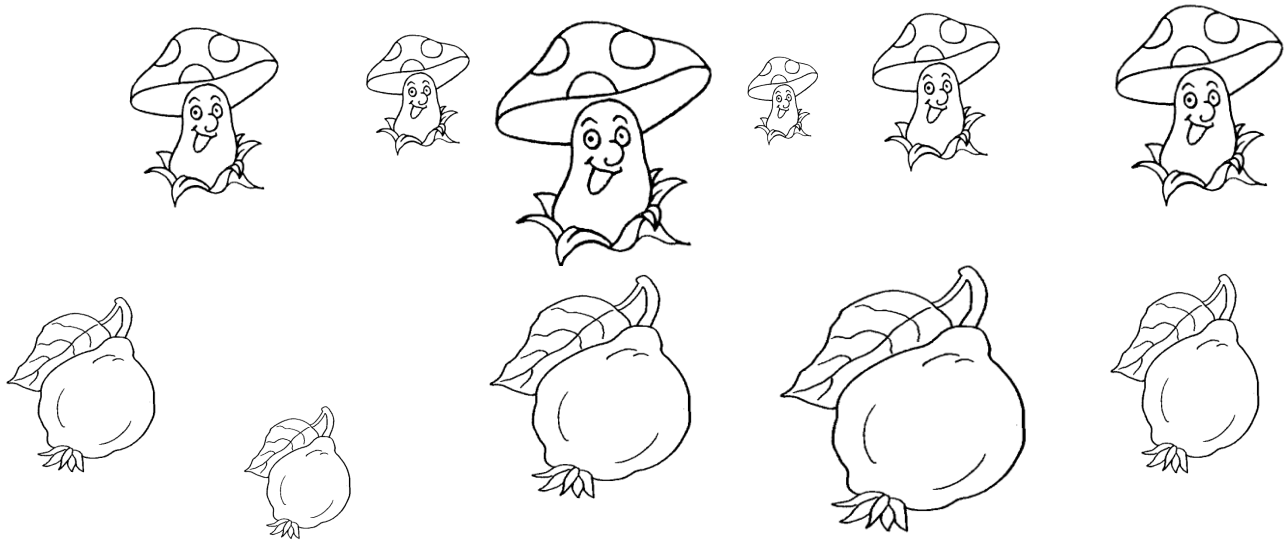

Barează panglica cea mai lungă şi coloreaz-o pe cea mai scurtă.

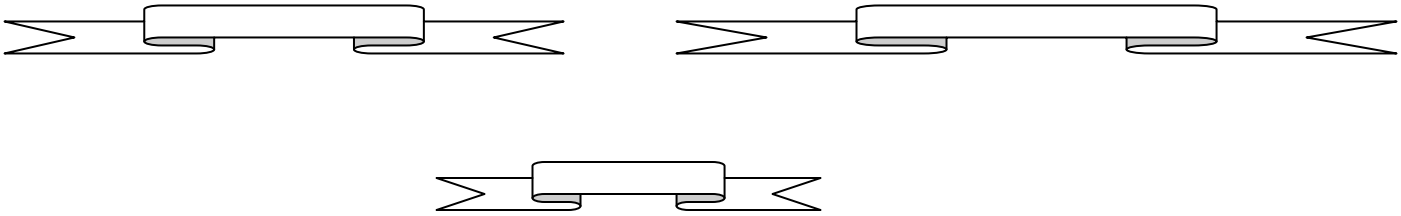

Încercuieşte săgeata cea mai groasă şi coloreaz-o pe cea mai subţire.

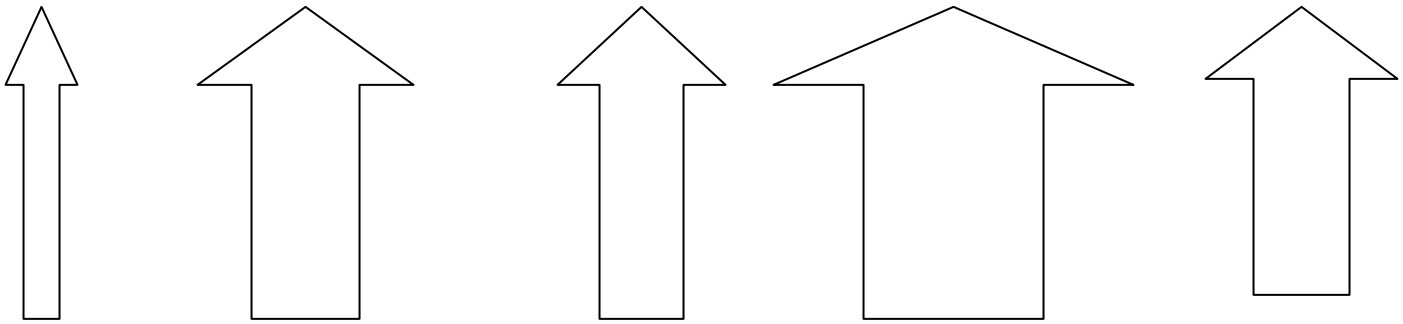

Vlad a făcut focul în pădure.

Ajută pompierii să găsească drumul cel mai scurt pentru a ajunge cât mai repede.

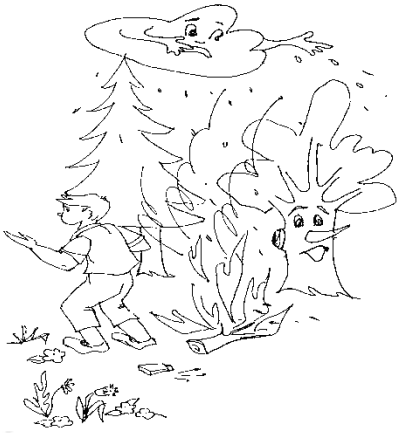

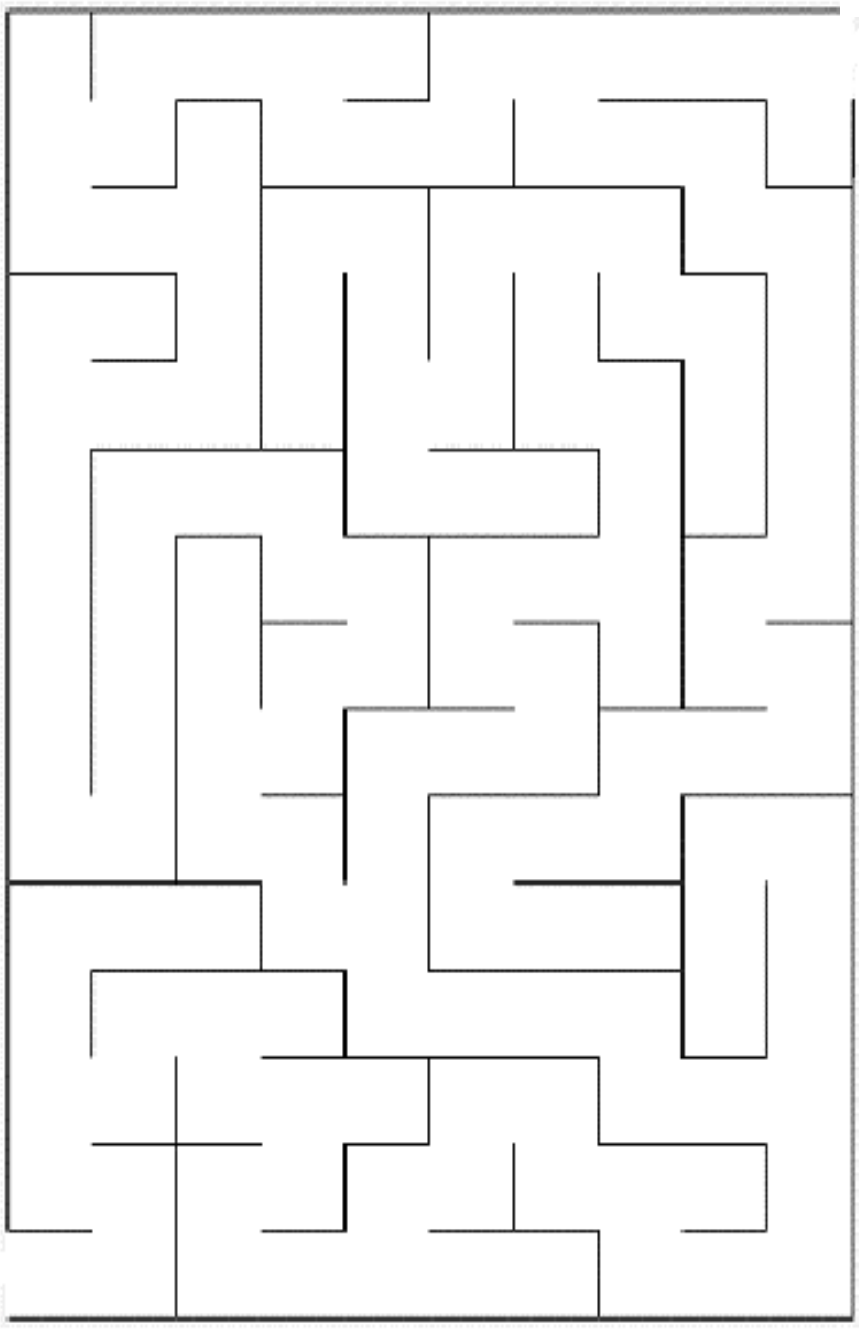

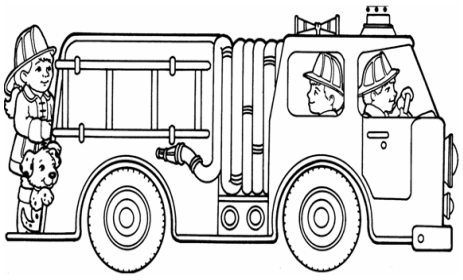

Colorează obiectul din dreapta băiatului şi încercuieşte-l pe cel din stânga acestuia.

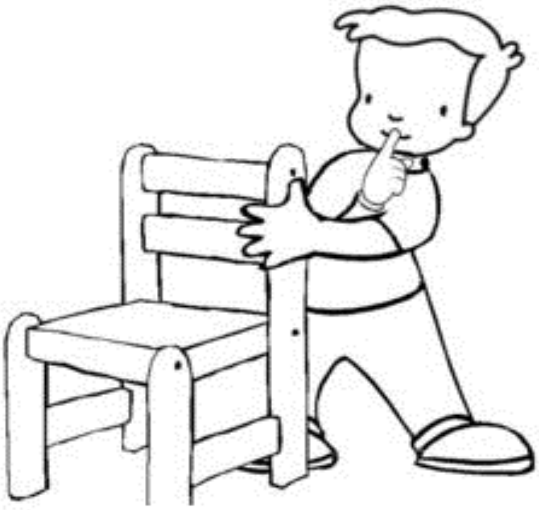

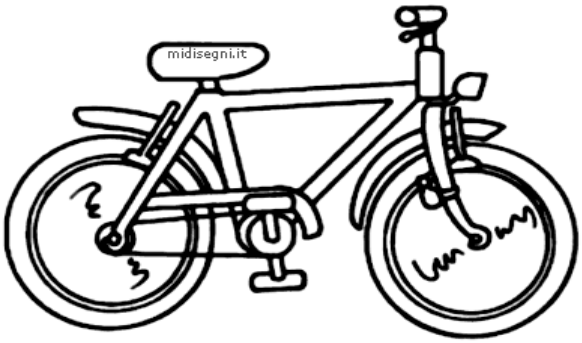

Desenează un măr în pom (sus) şi două mere în coş (jos).

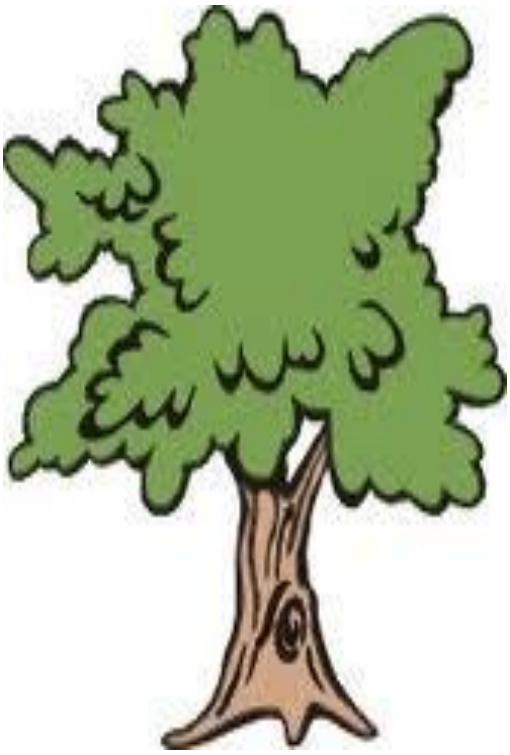

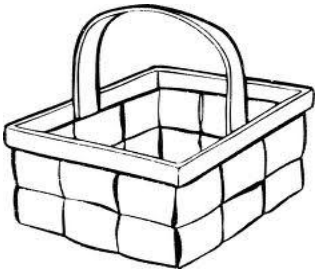

Coloreaza cu roşu cercurile mici, cu albastru patratele mari, cu verde triunghiurile mijlocii şi cu galben dreptunghiurile.

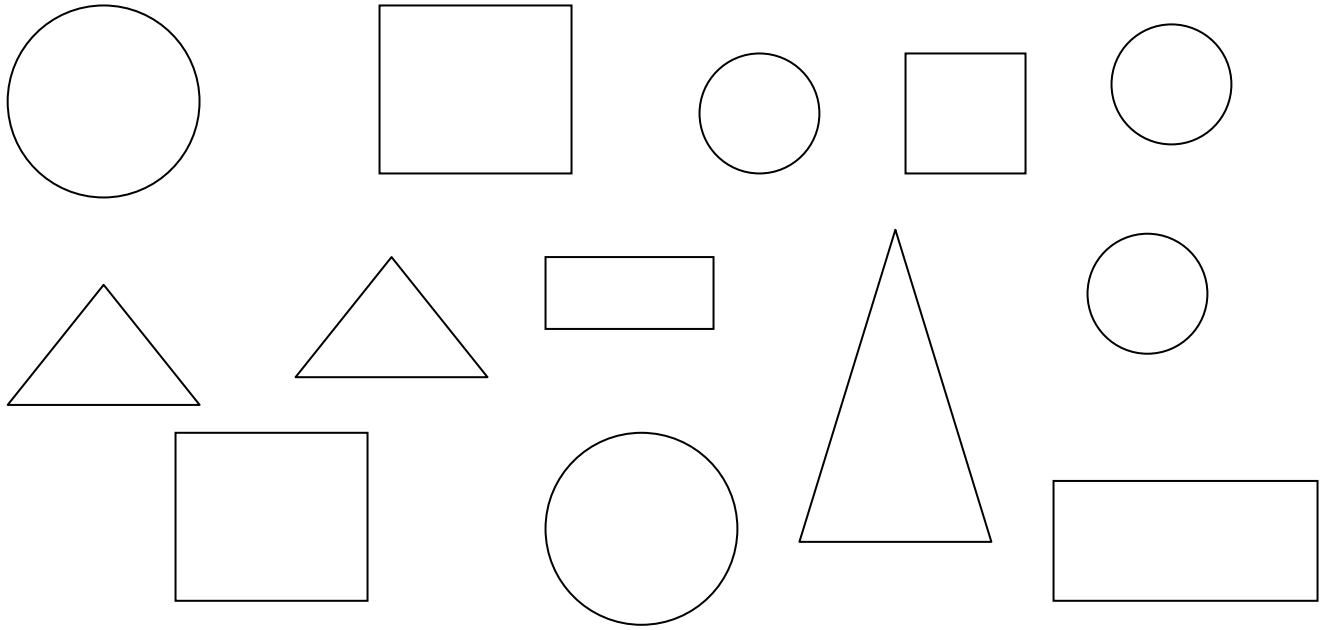

Continuă şirul după model:

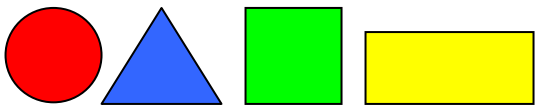

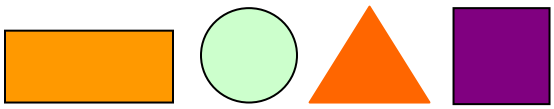

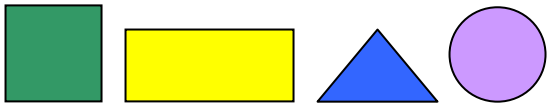

Numără figurile geometrice de acelaşi fel şi scrie cifra corespunzătoare în casetă sau tot atâtea liniuţe verticale.

Denumeşte imaginile realizate din figurile geometrice.

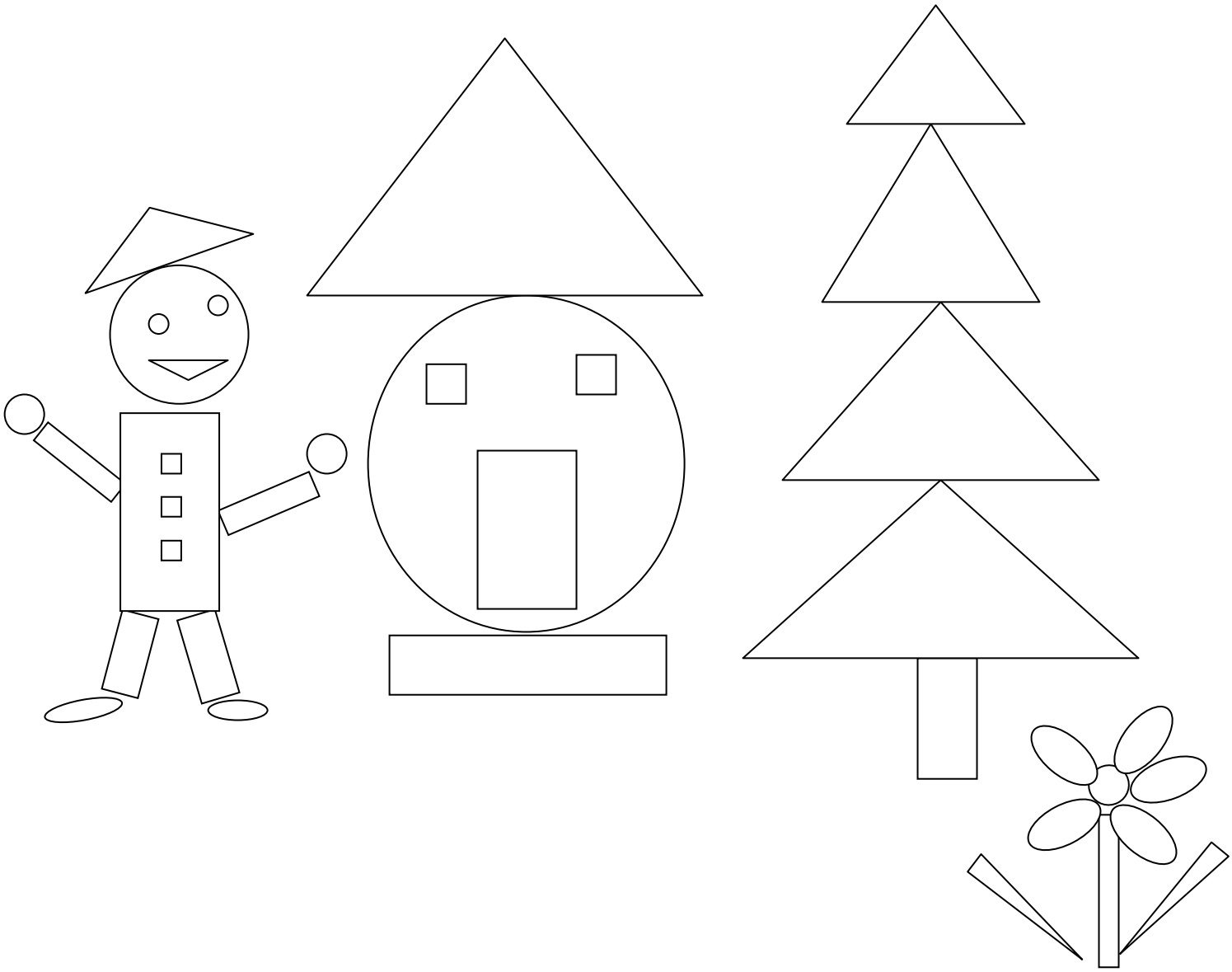

Colorează cum îţi place.

Formează mulţimea veveriţelor şi mulţimea ghindelor.
Ajută veveriţele să-şi strângă ghinde pentru iarnă, dându-i fiecăreia ghinda potrivită.

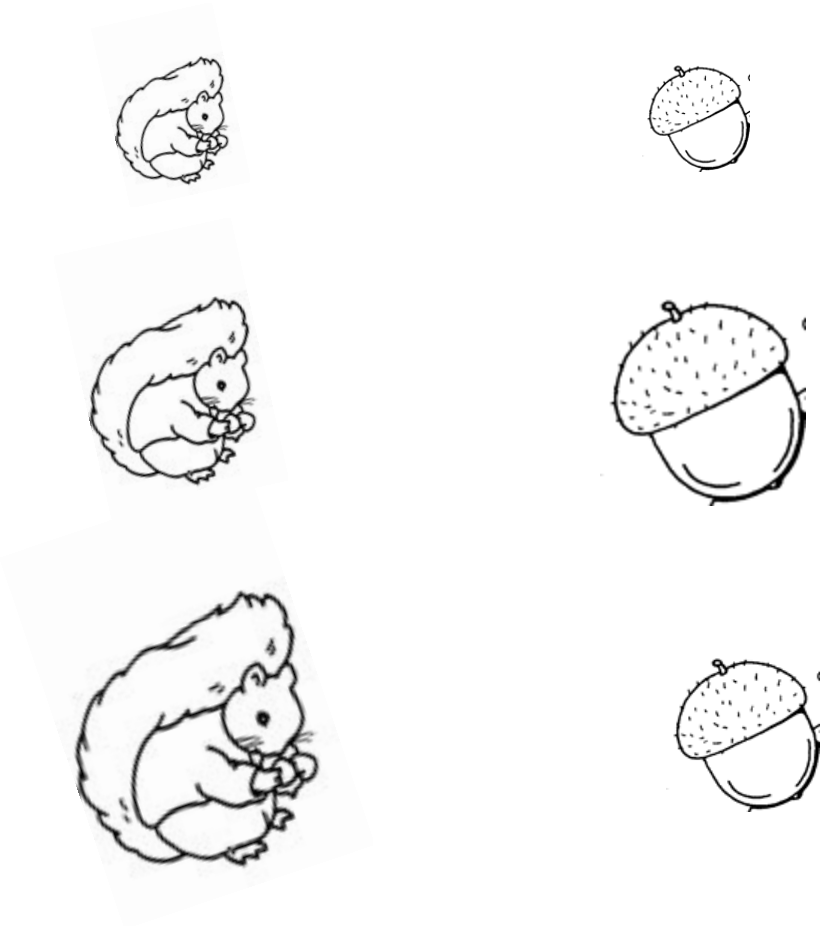

Colorează.

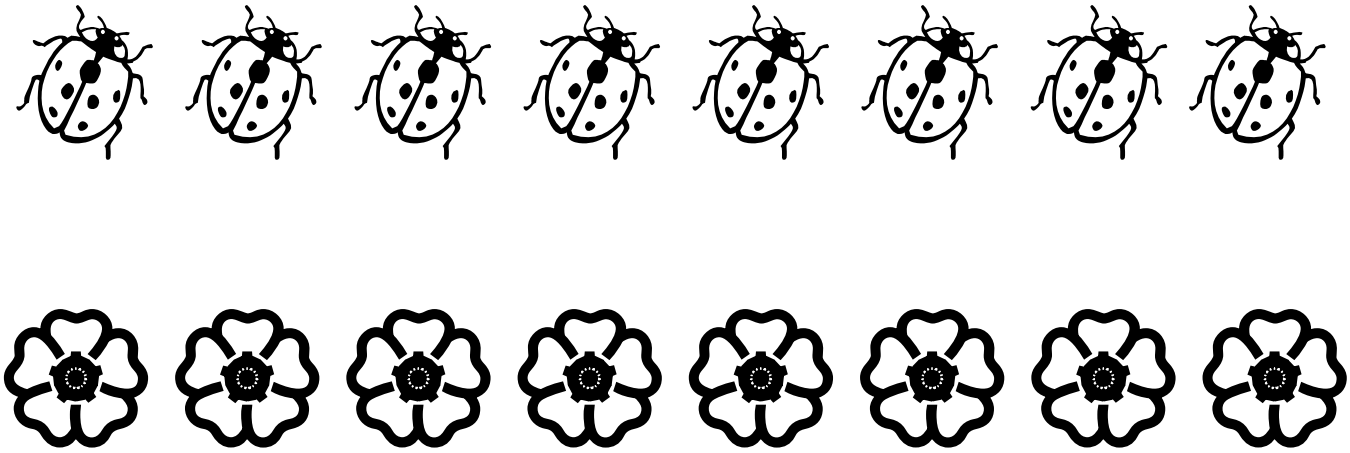

Alcătuieşte mulţimi cu elementele de aceeaşi formă.

Formează perechi între elementele celor două mulţimi, prin punere în corespondenţă.

Compară mulţimile prin formare de perechi.

Colorează mulţimea cu mai multe elemente.

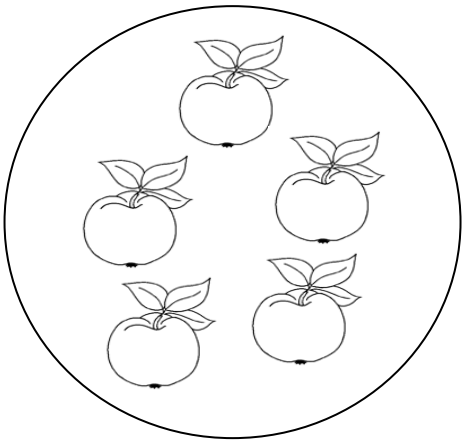

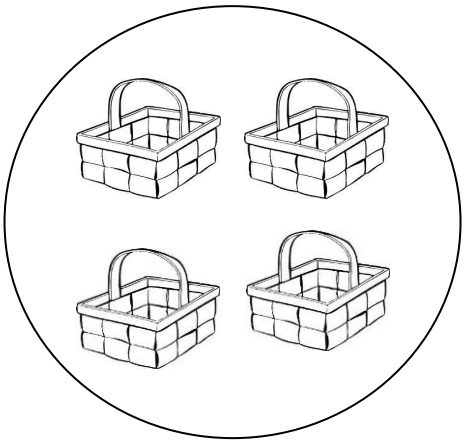

Dacă sunt mai multe lacăte decât chei colorează pătratul, dacă nu, colorează cercul.

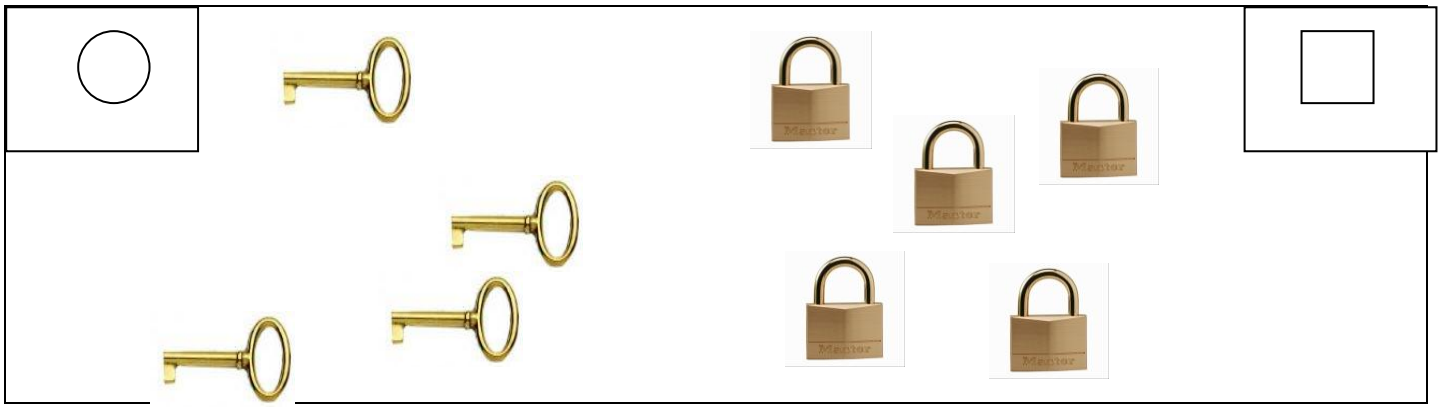

Desenează în diagrama alăturată cu un pătrat mai mult decât steluţe.

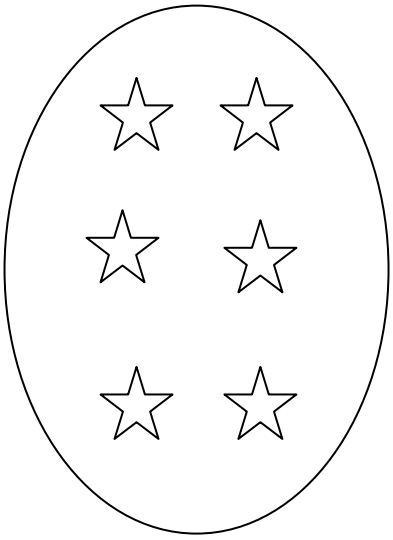

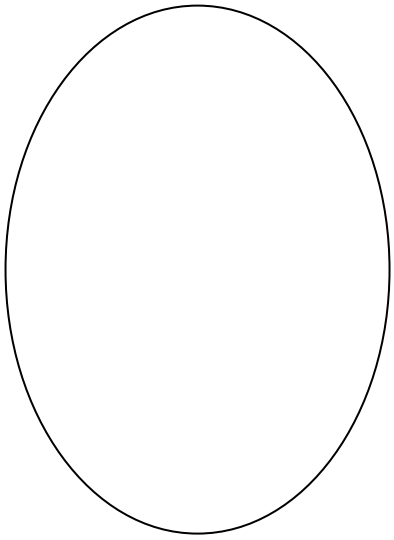

În dreptul mulţimii care crezi că are mai multe elemente desenează o bulină albastră.

Formează perechi între elementele celor două mulţimi apoi încercuieşte mulţimea care are mai multe elemente.

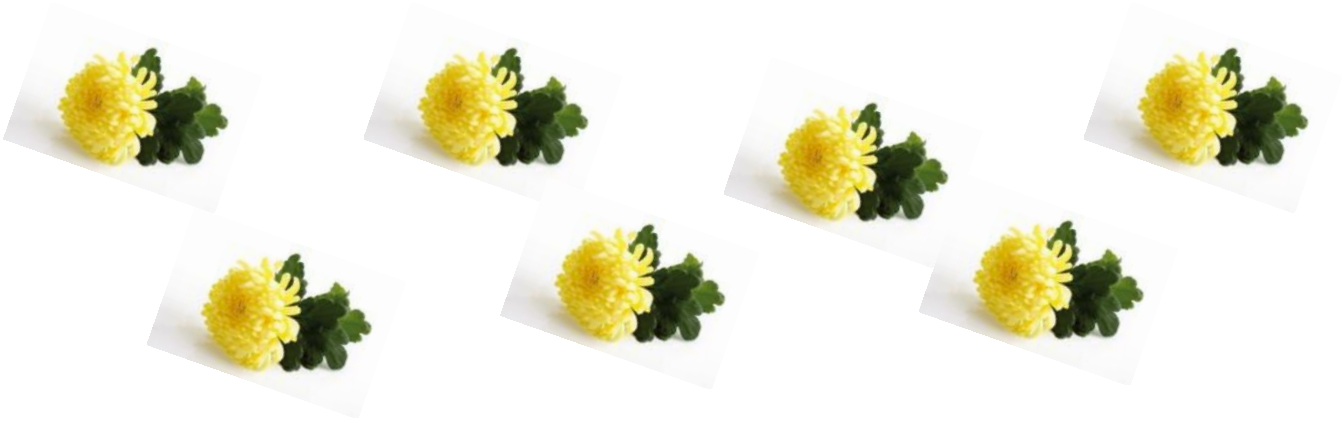

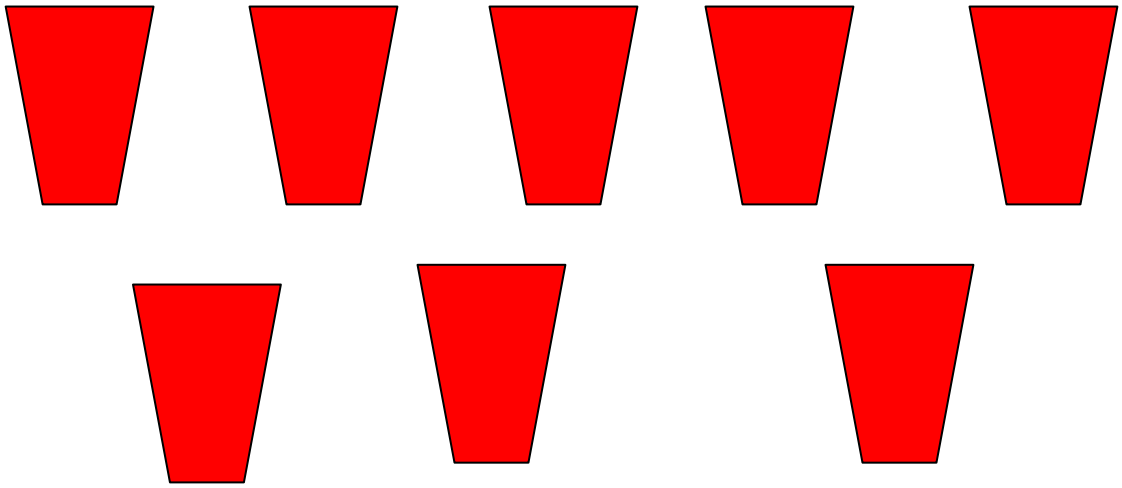

Desenează, în casetă, tot atâtea liniuţe câte elemente sunt în fiecare mulţime.

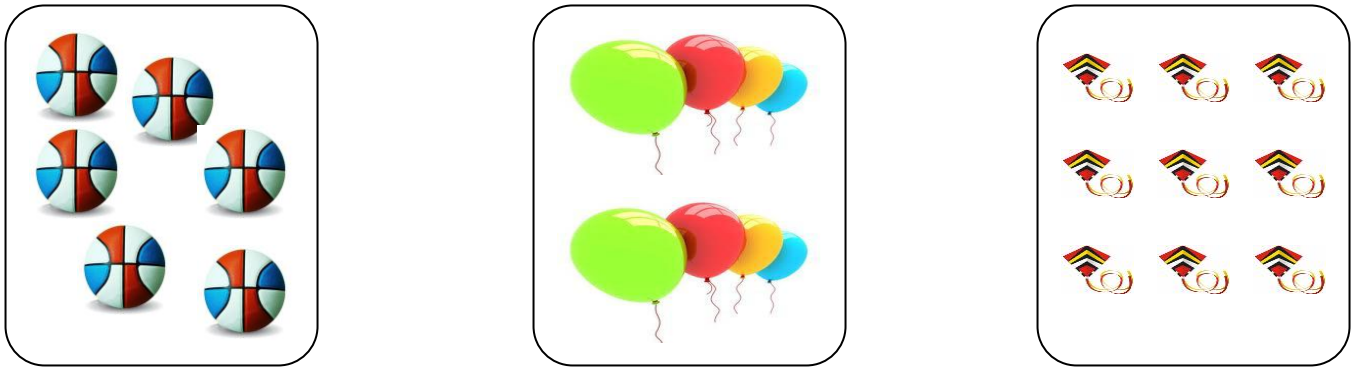